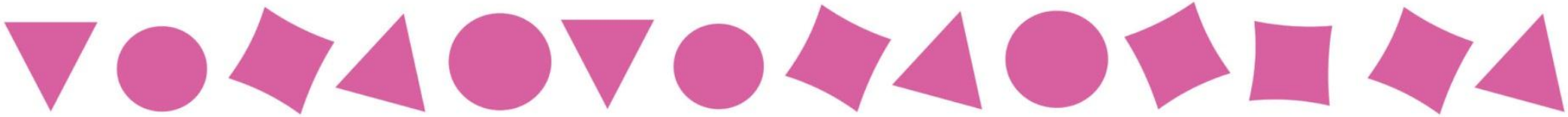

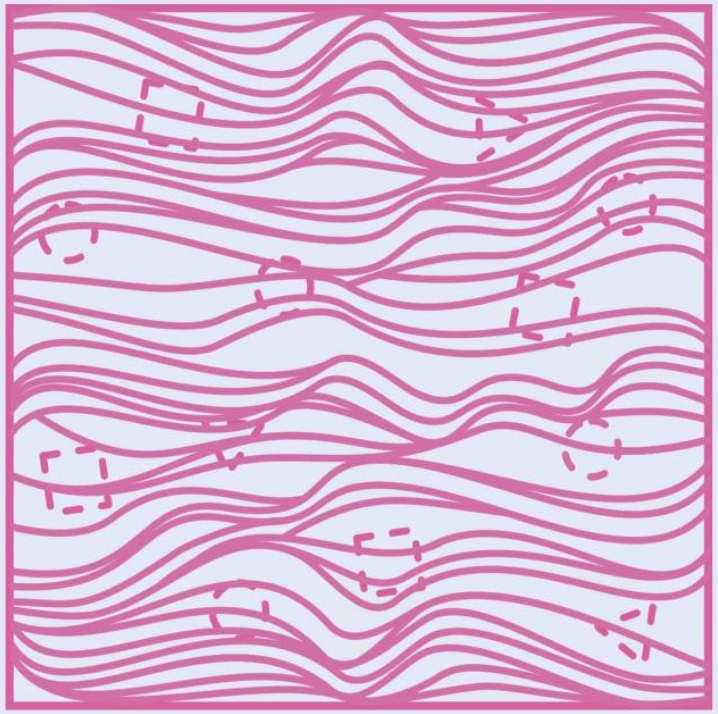

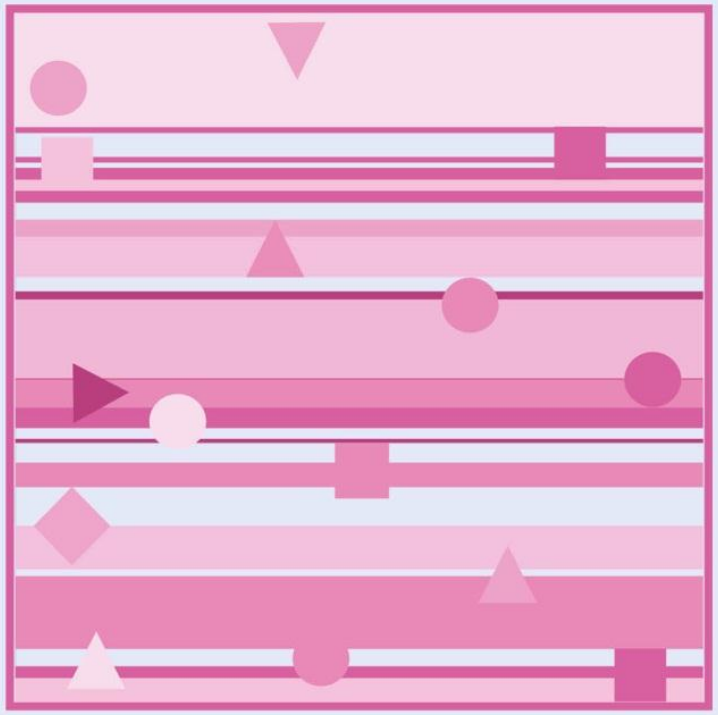

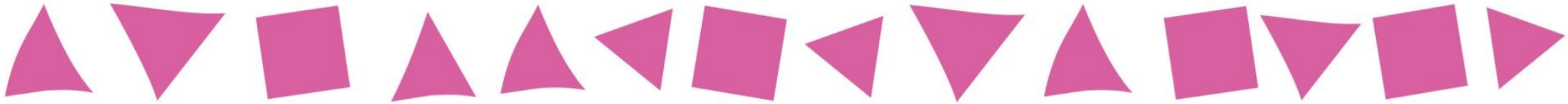

Знайдіть всі кружечки, поступово закриваючи рукою квадрати.

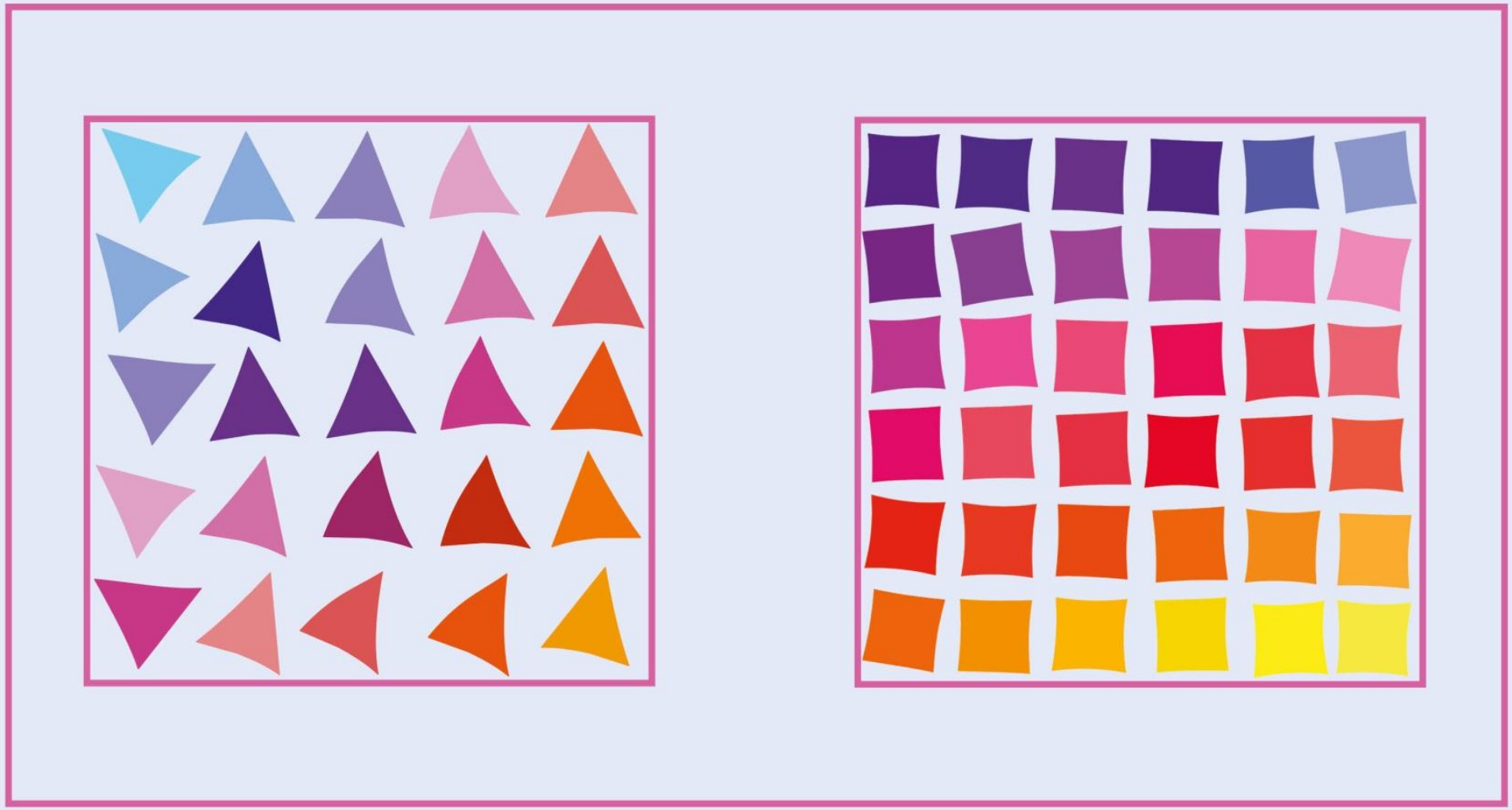

На другому малюнку порахуйте трикутники та квадратики.

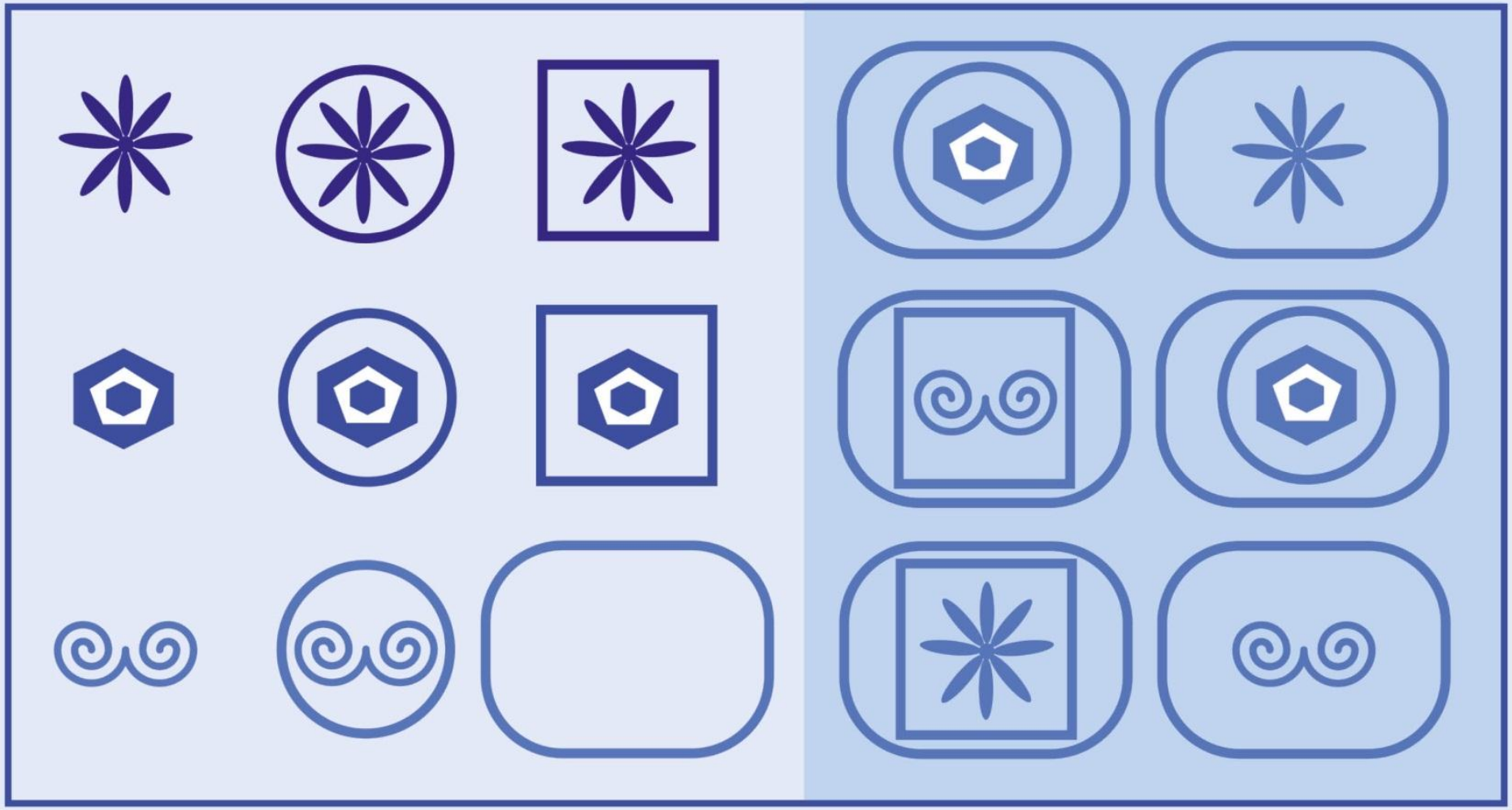

Порахуйте трикутники, поступово закриваючи рукою квадрати.
На другому малюнку порахуйте квадратики.

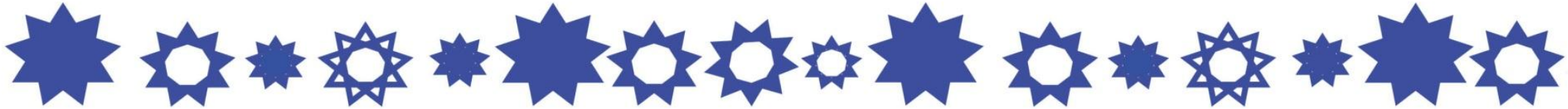

Розгляньте таблицю і, виходячи з принципу побудови малюнка у великому прямокутнику, виберіть правильну деталь на вільне місце.

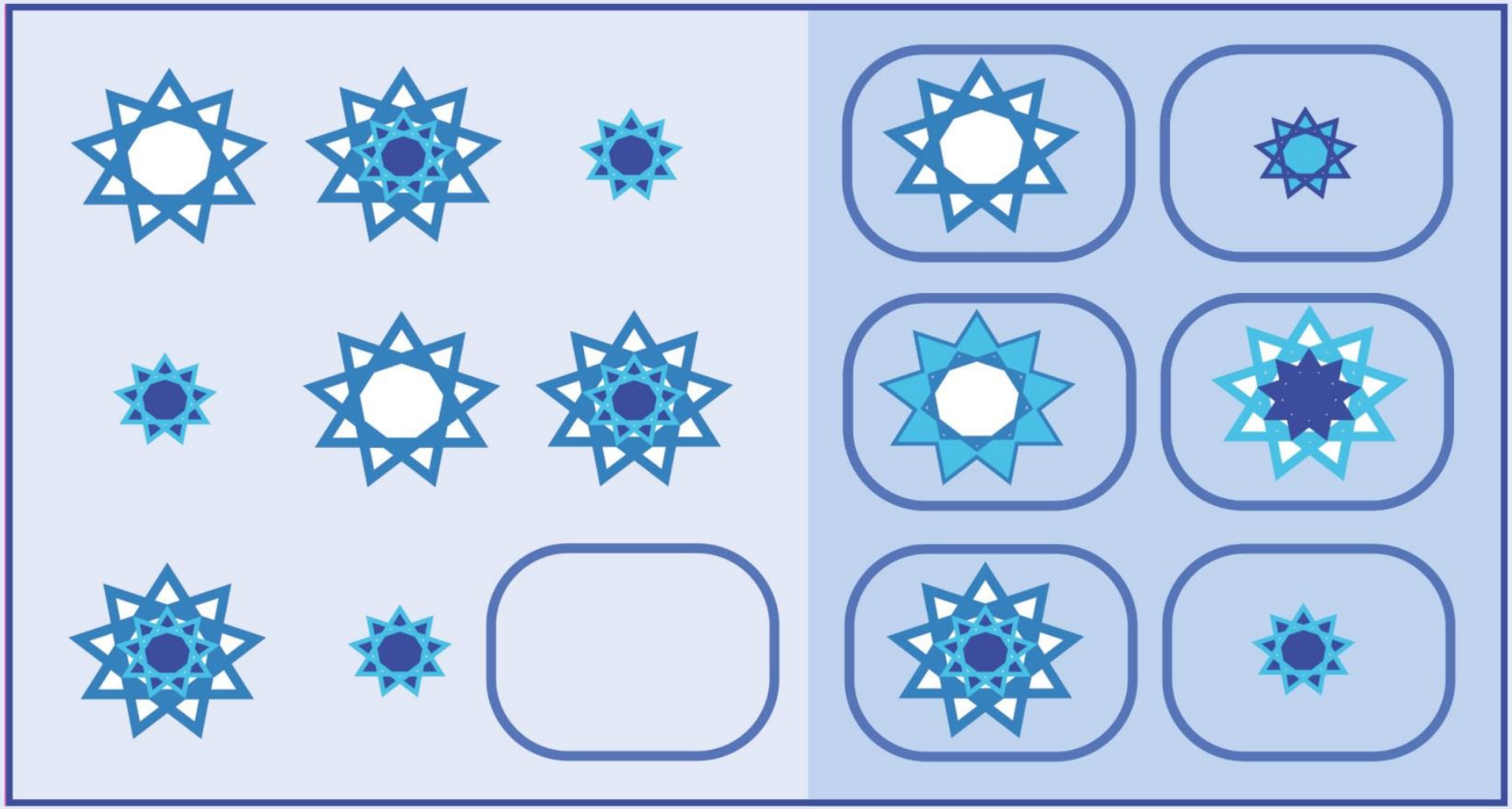

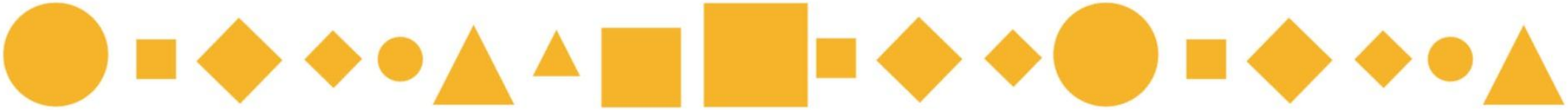

Розгляньте таблицю і, виходячи з принципу побудови малюнка у великому прямокутнику, виберіть правильну деталь на вільне місце.

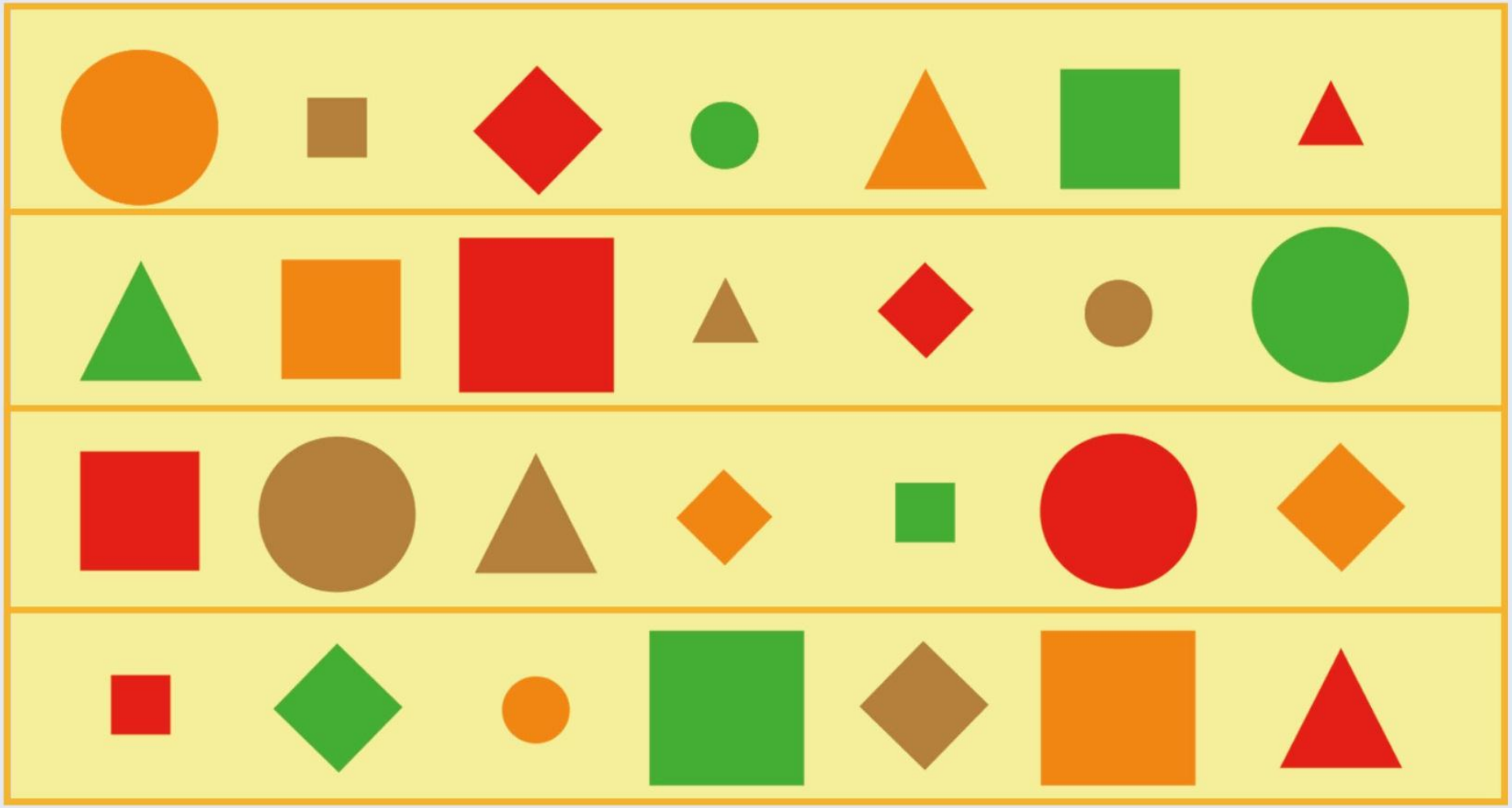

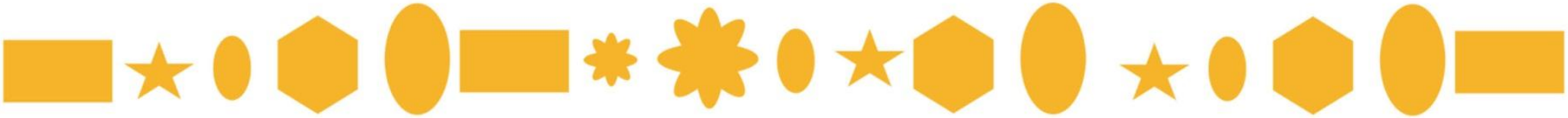

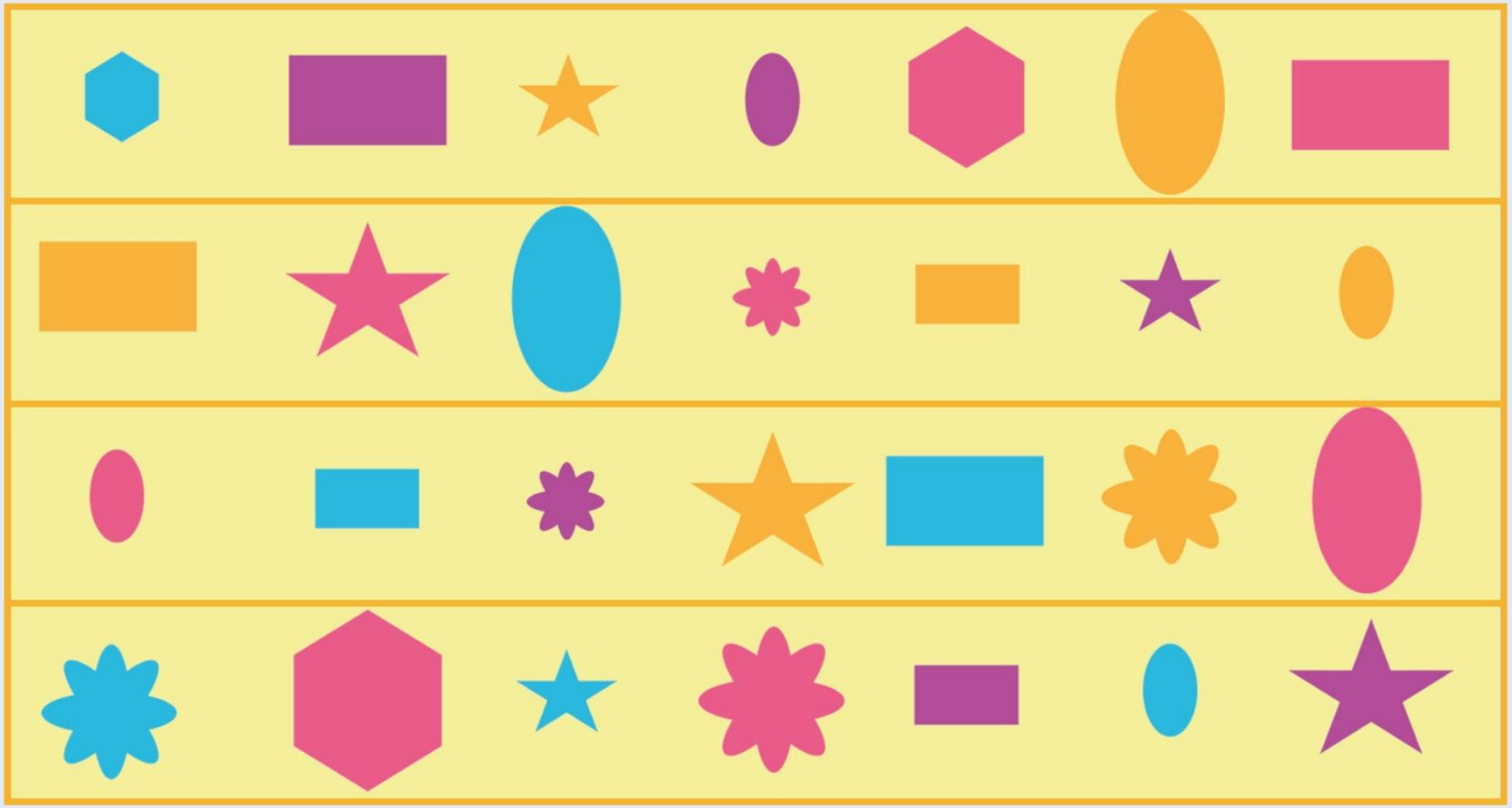

Погляньте на фігури, які підходять одна одній
і розкладіть їх на кілька груп.

Погляньте на фігури, які підходять одна одній
і розкладіть їх на кілька груп.

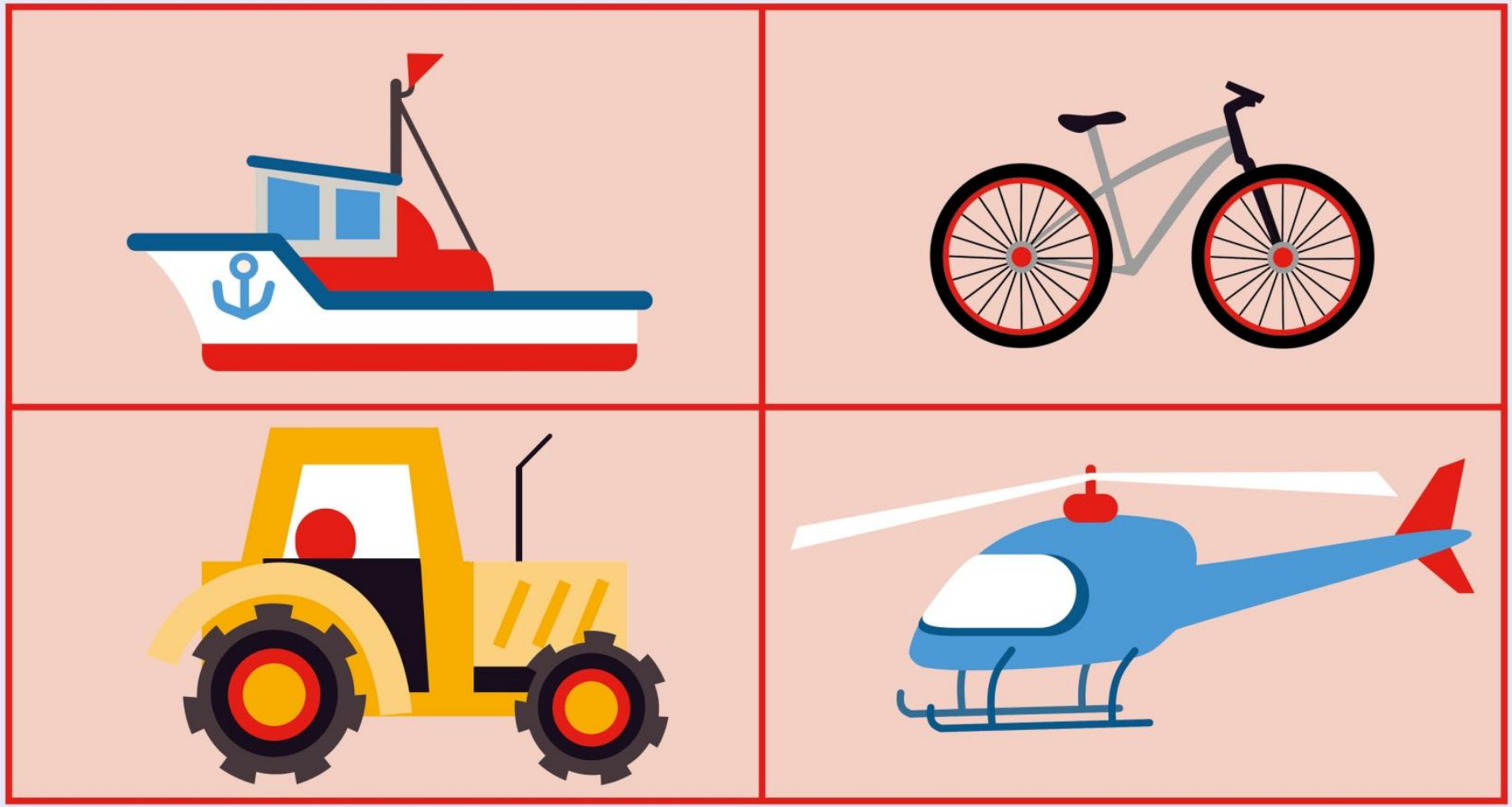

Назвіть узагальнюючим словом.

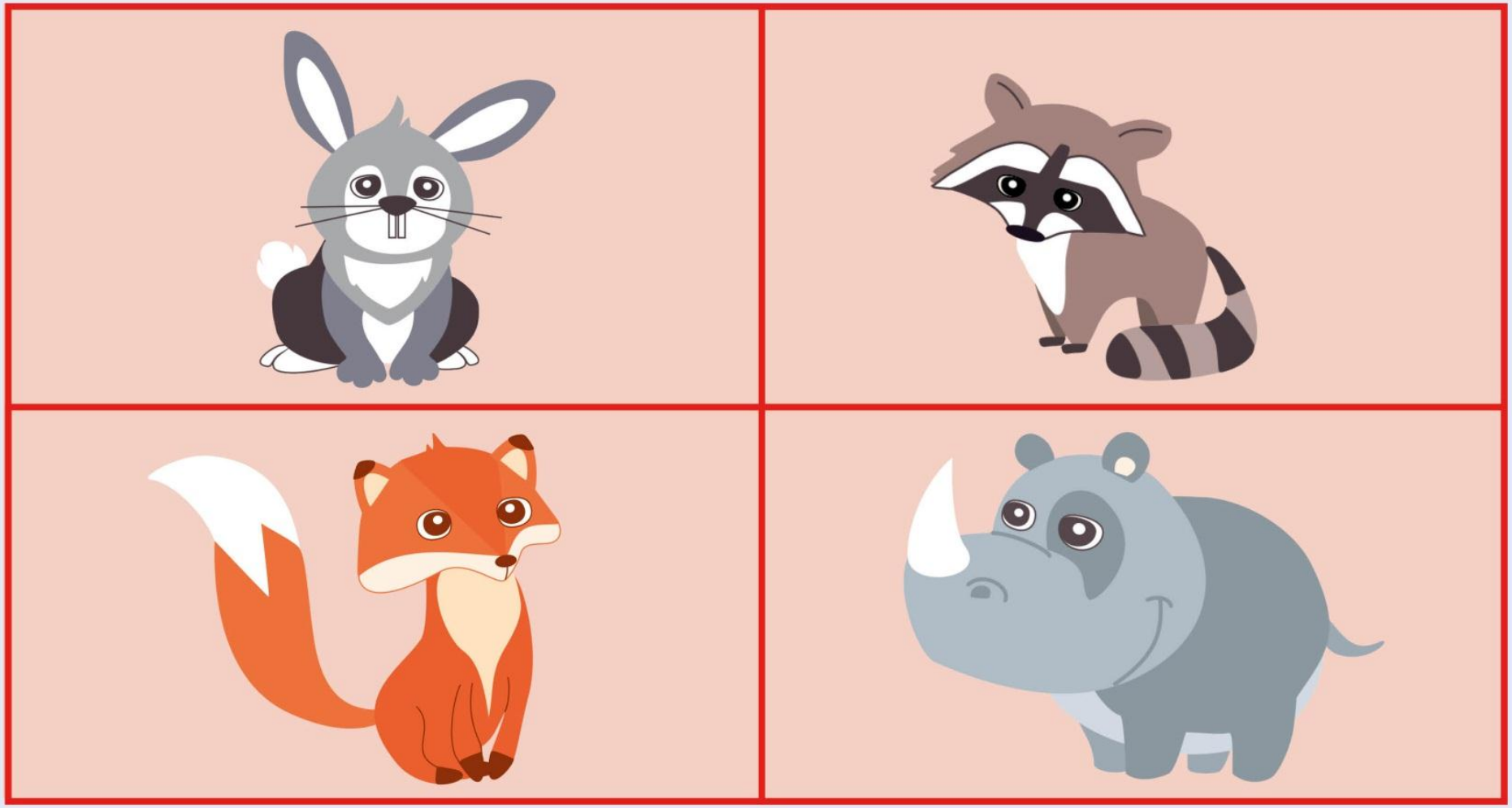

Назвіть узагальнюючим словом.

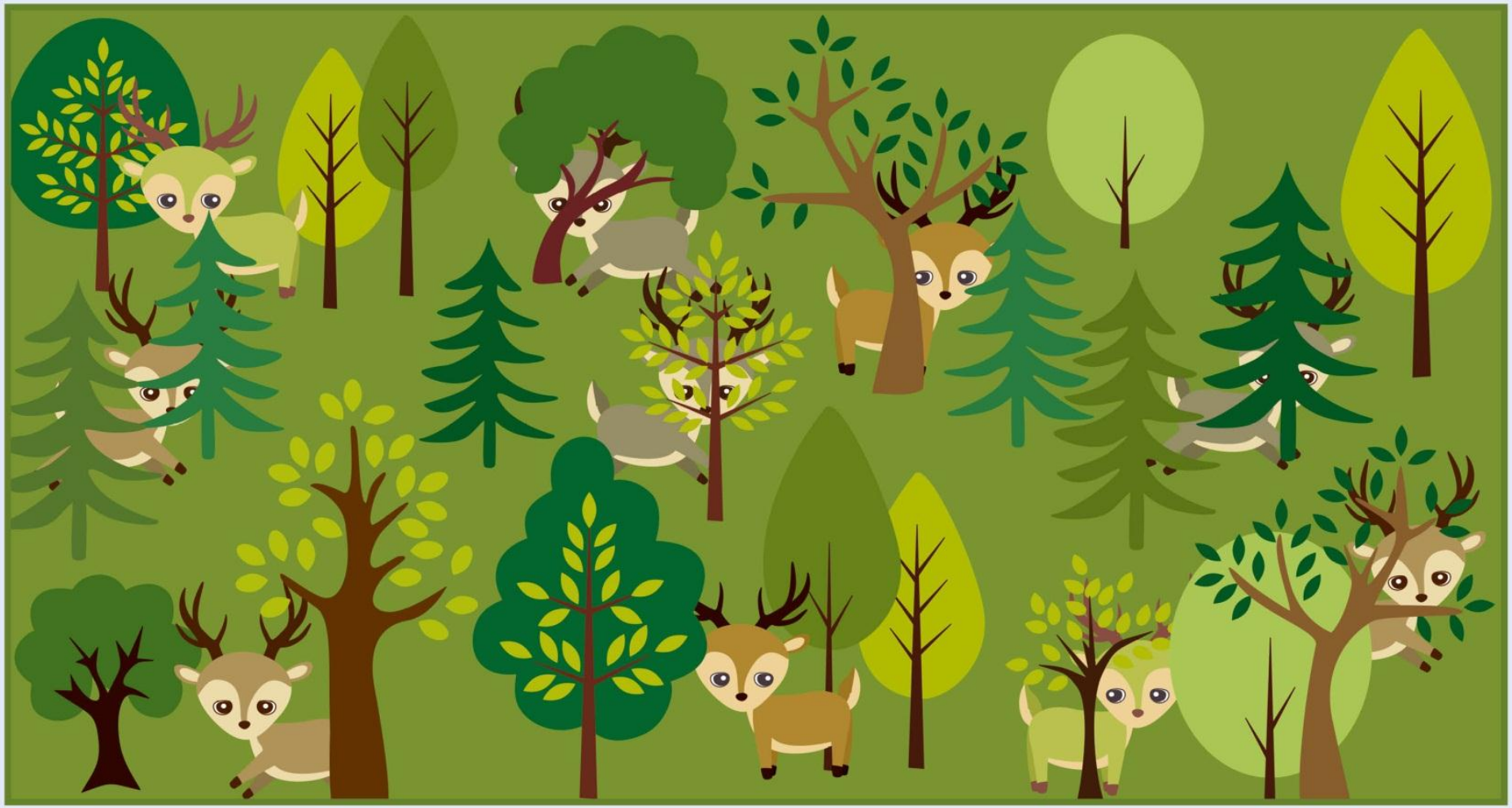

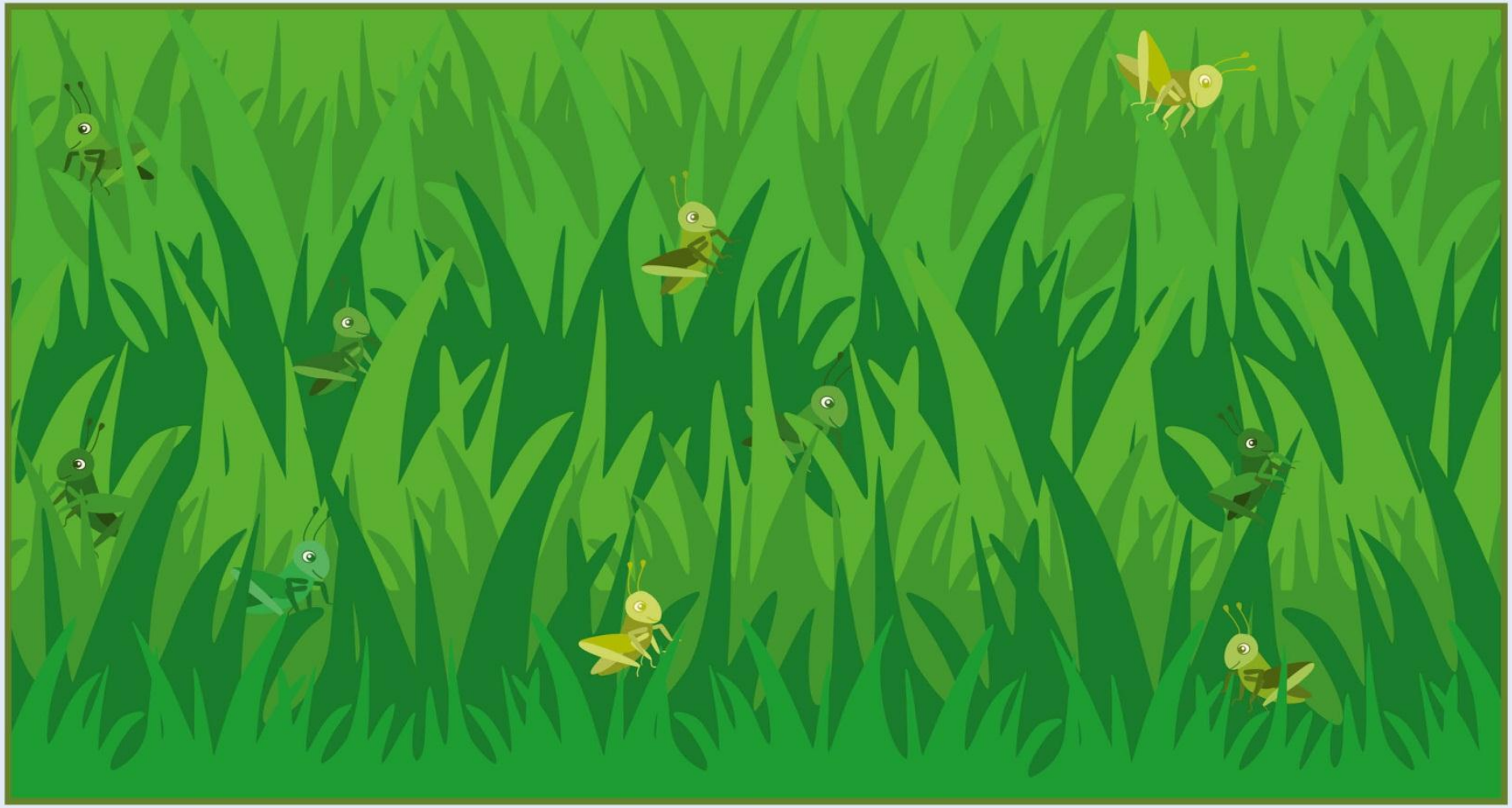

Знайдіть всіх оленят, вкажіть їхню кількість.
Порахуйте ялинки та дерева з листочками, вкажіть яких дерев більше.

Знайдіть всіх коників-стрибунців. Порахуйте скільки коників-стрибунців дивляться праворуч, а скільки – ліворуч.