Відрізок. Довжина відрізка

Дивіться відео-версію презентації за посиланням:
https://youtu.be/-CO-4ZZBHos

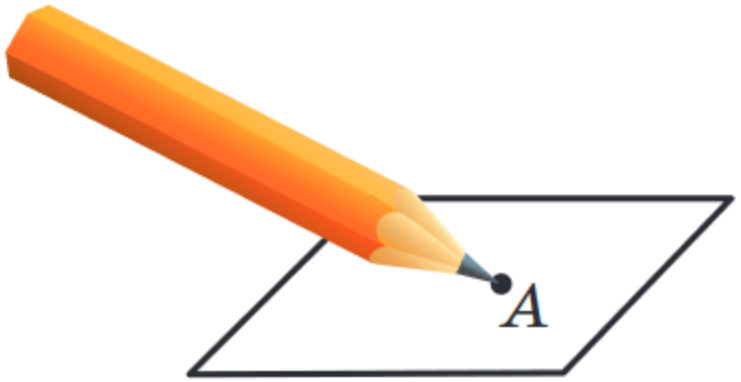

МАТЕМАТИКА
УКРАЇНСЬКОЮ

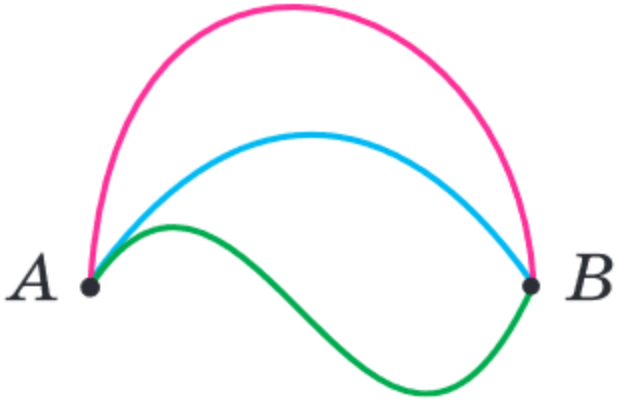

МАТЕМАТИКА
УКРАЇНСЬКОЮ

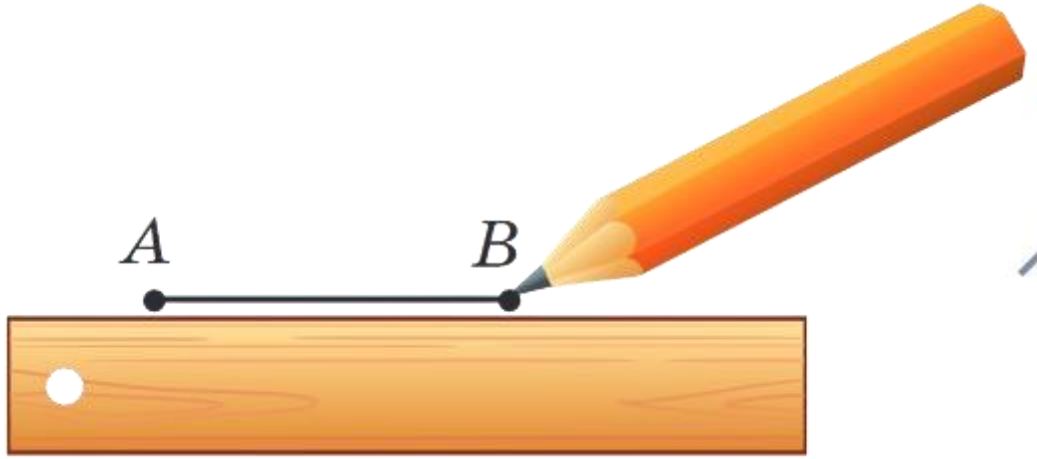

МАТЕМАТИКА
УКРАЇНСЬКОЮ

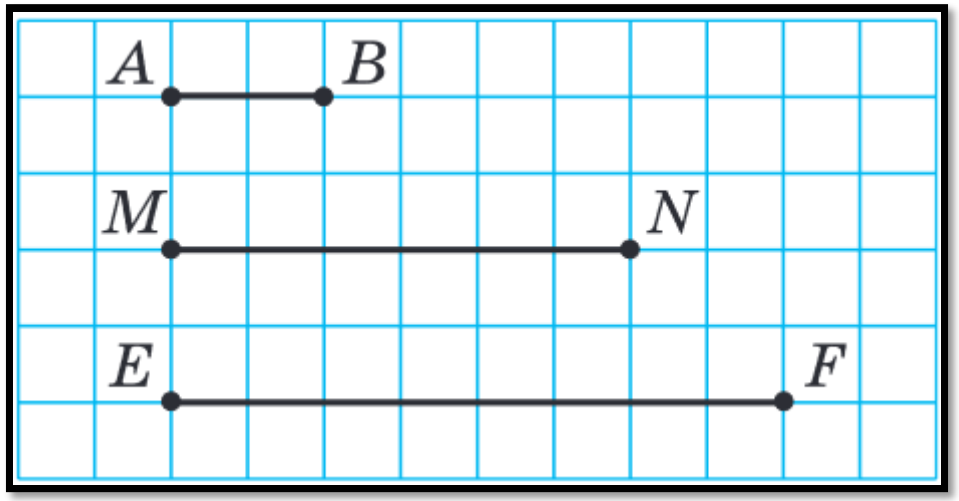

МАТЕМАТИКА
УКРАЇНСЬКОЮ

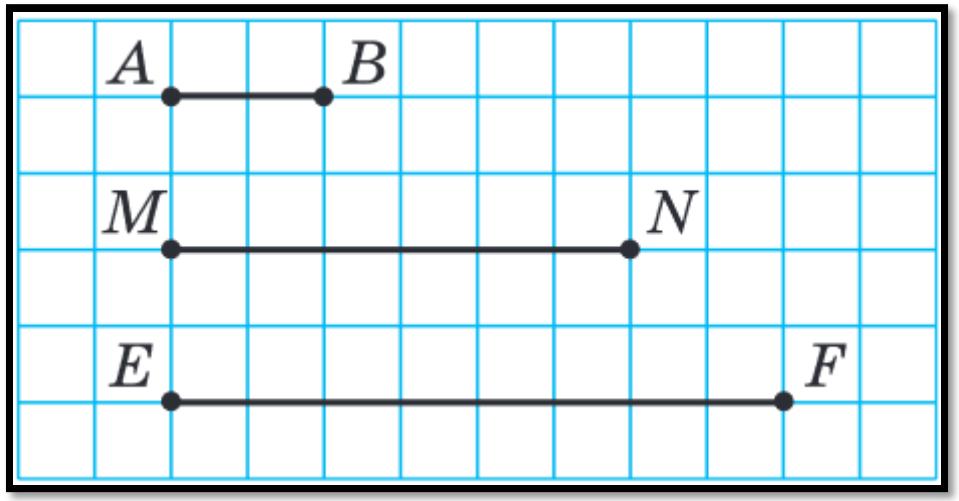

$MN = 3$ см

$EF = 4$ см

МАТЕМАТИКА
УКРАЇНСЬКОЮ

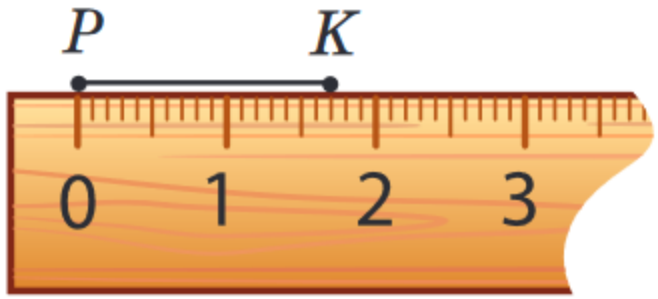

МАТЕМАТИКА
УКРАЇНСЬКОЮ

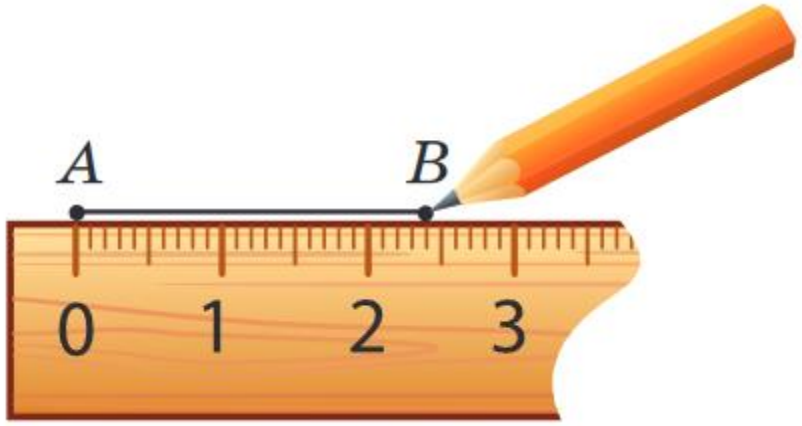

МАТЕМАТИКА
УКРАЇНСЬКОЮ

Виміряти відрізок — це означає підрахувати, скільки одиничних відрізків у ньому міститься.

МАТЕМАТИКА УКРАЇНСЬКОЮ

Якщо на відрізку AB позначити точку C, то довжина відрізка AB дорівнює сумі довжин відрізків AC і CB.

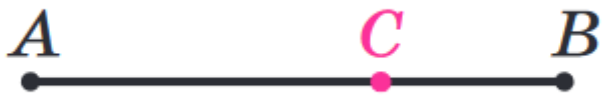

МАТЕМАТИКА УКРАЇНСЬКОЮ

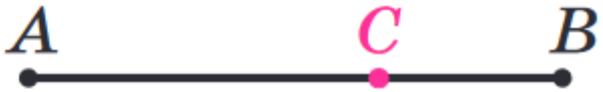

$$AB = AC + CB$$

МАТЕМАТИКА
УКРАЇНСЬКОЮ

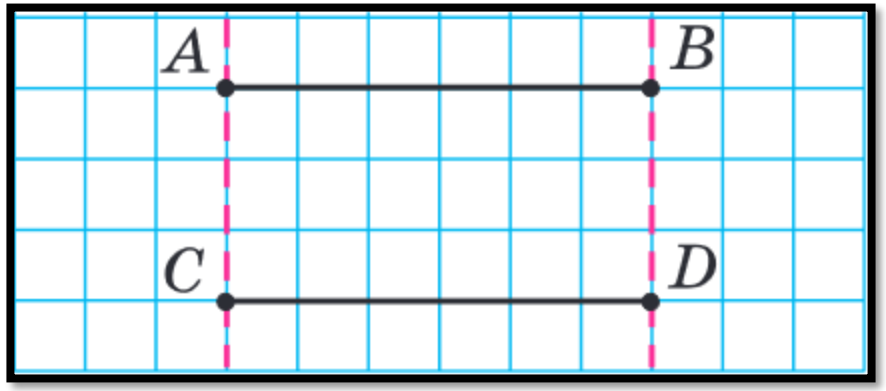

МАТЕМАТИКА
УКРАЇНСЬКОЮ

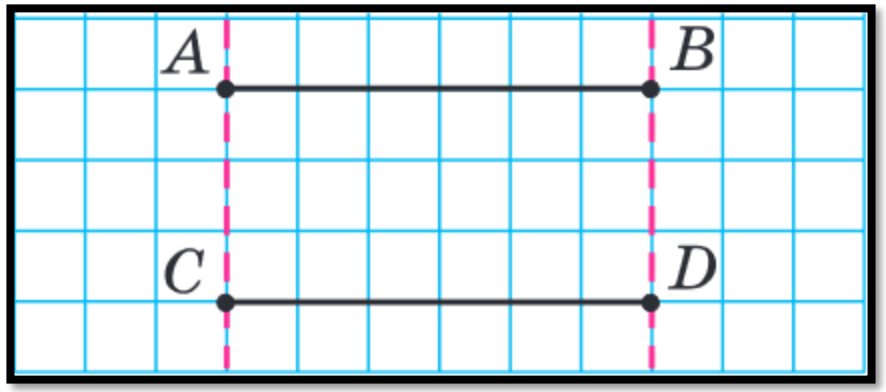

Два відрізки називають рівними, якщо вони суміщаються при накладанні.

$$AB = CD$$

МАТЕМАТИКА УКРАЇНСЬКОЮ

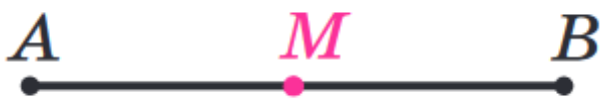

Точка M — серединою відрізка AB

МАТЕМАТИКА УКРАЇНСЬКОЮ

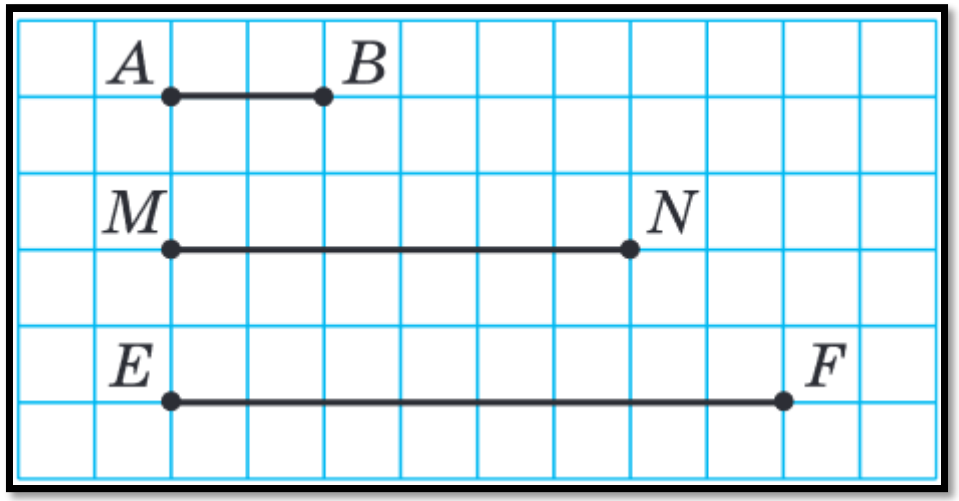

МАТЕМАТИКА
УКРАЇНСЬКОЮ

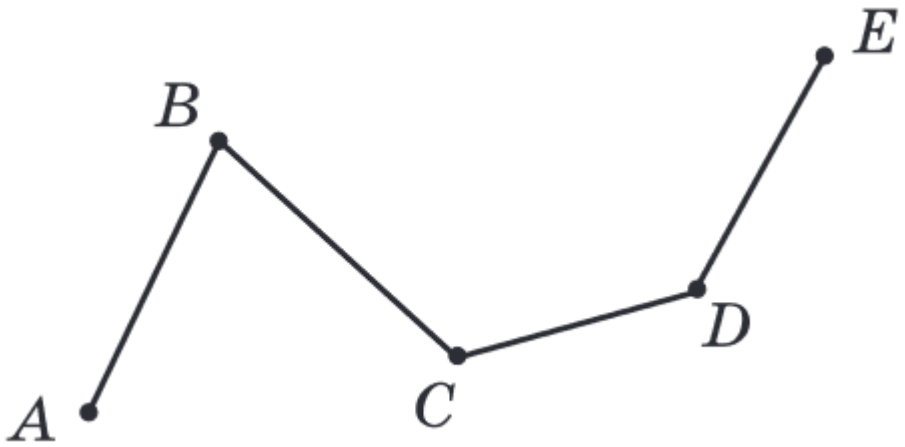

Ламана

МАТЕМАТИКА
УКРАЇНСЬКОЮ

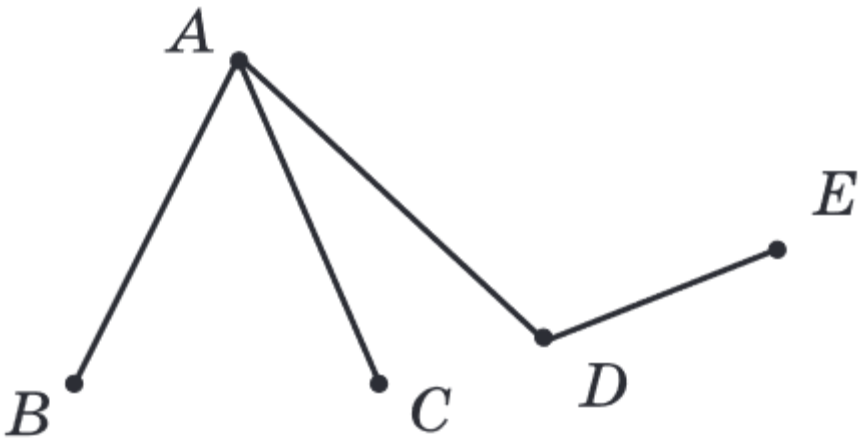

МАТЕМАТИКА
УКРАЇНСЬКОЮ

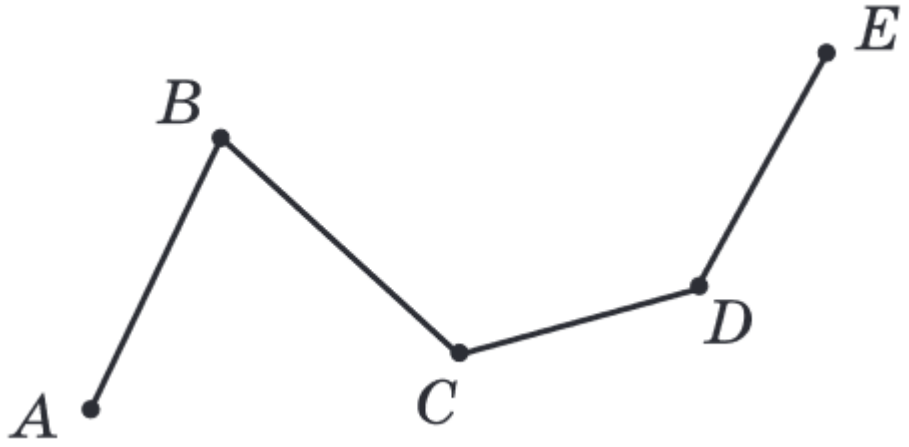

Точки A, B, C, D, E — вершини ламаної $ABCDE$

Точки A і E — кінці ламаної $ABCDE$

Відрізки AB, BC, CD, DE — ланки ламаної $ABCDE$

МАТЕМАТИКА УКРАЇНСЬКОЮ

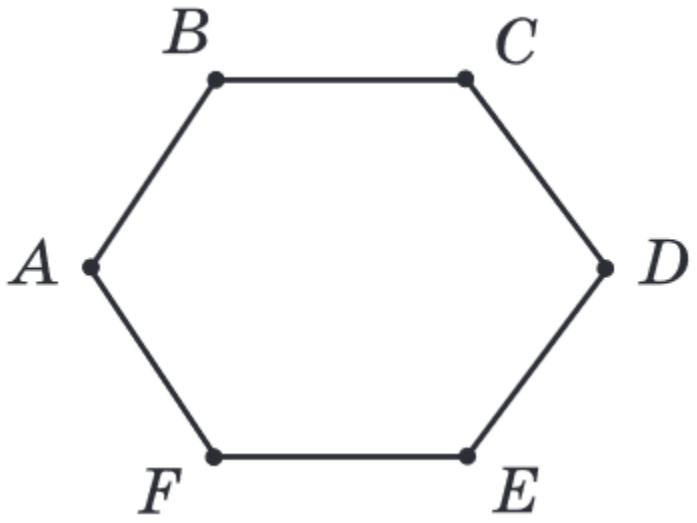

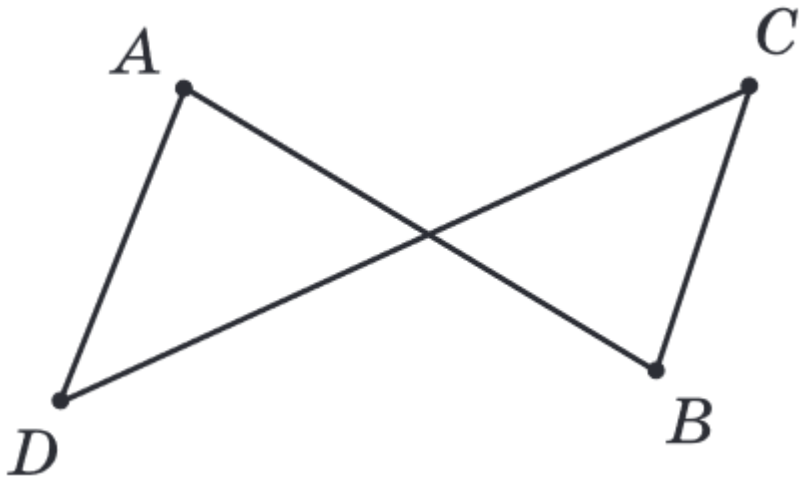

МАТЕМАТИКА
УКРАЇНСЬКОЮ

Приклад 1

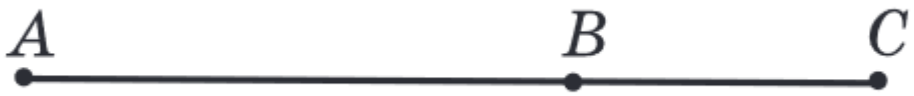

Відрізок BC на 3 см коротший від відрізка AB, довжина якого дорівнює 8 см.
Знайдіть довжину відрізка AC.

МАТЕМАТИКА
УКРАЇНСЬКОЮ

Розв'язання

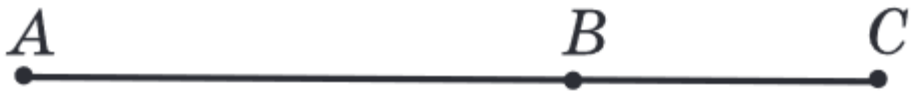

Маємо: $BC = 8 - 3 = 5$ (см)

МАТЕМАТИКА
УКРАЇНСЬКОЮ

Розв'язання

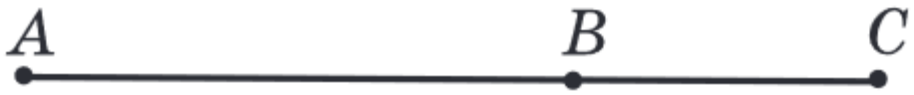

$$AC = AB + BC$$

Звідси $AC = 8 + 5 = 13$ (см)

МАТЕМАТИКА
УКРАЇНСЬКОЮ

Приклад 2

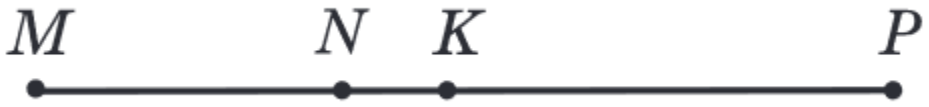

Відомо, що $MK = 24$ см, $NP = 32$ см, $MP = 50$ см. Знайдіть довжину відрізка NK.

МАТЕМАТИКА
УКРАЇНСЬКОЮ

Розв'язання

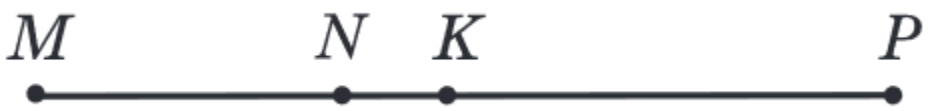

Маємо: $MN = MP - NP$

Звідси $MN = 50 - 32 = 18$ (см)

МАТЕМАТИКА УКРАЇНСЬКОЮ

Розв'язання

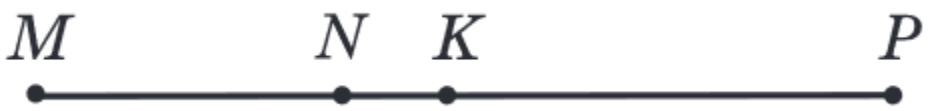

Маємо: $NK = MK - MN$

Тоді $NK = 24 - 18 = 6$ (см)

МАТЕМАТИКА
УКРАЇНСЬКОЮ

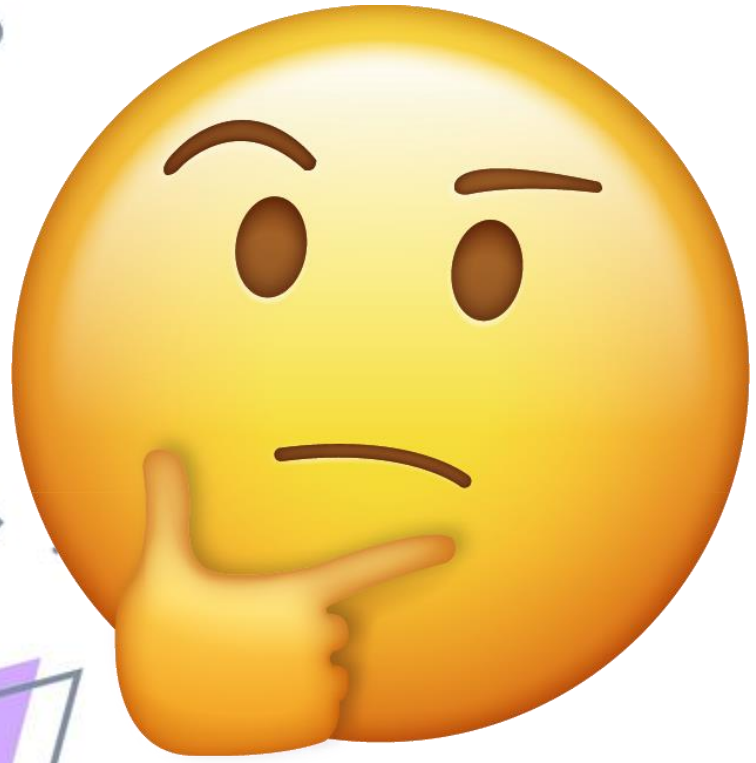

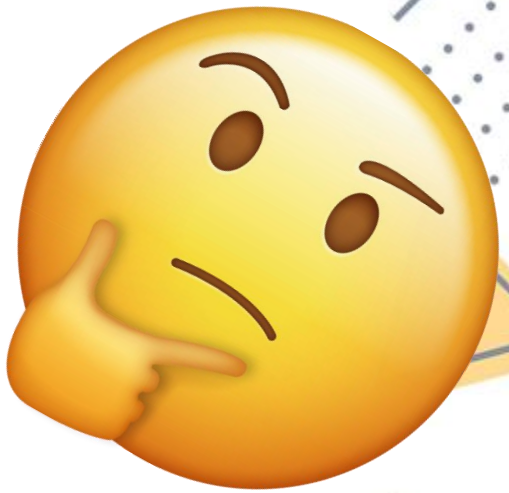

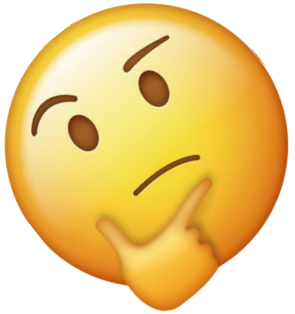

МАТЕМАТИКА
УКРАЇНСЬКОЮ

Скільки існує відрізків, кінцями яких є дві дані точки?

МАТЕМАТИКА УКРАЇНСЬКОЮ

Скільки існує відрізків, кінцями яких є дві дані точки?

Правильна відповідь — Один

МАТЕМАТИКА УКРАЇНСЬКОЮ

Як позначають відрізок?

МАТЕМАТИКА
УКРАЇНСЬКОЮ

Як позначають відрізок?

Правильна відповідь — Указуючи його кінці

МАТЕМАТИКА УКРАЇНСЬКОЮ

Які ви знаєте одиниці довжини?

МАТЕМАТИКА
УКРАЇНСЬКОЮ

Які ви знаєте одиниці довжини?

Правильна відповідь — Наприклад
1 мм, 1 дм, 1 км тощо

МАТЕМАТИКА
УКРАЇНСЬКОЮ

Поясніть, що означає виміряти довжину відрізка.

МАТЕМАТИКА УКРАЇНСЬКОЮ

Поясніть, що означає виміряти довжину відрізка.

Правильна відповідь — Це означає підрахувати, скільки одиничних відрізків у ньому міститься

МАТЕМАТИКА УКРАЇНСЬКОЮ

Яку властивість має довжина відрізка?

МАТЕМАТИКА
УКРАЇНСЬКОЮ

Яку властивість має довжина відрізка?

Правильна відповідь — Якщо на відрізку позначити точку, то довжина цього відрізка буде дорівнює сумі довжин відрізків, на які його поділила ця точка

МАТЕМАТИКА УКРАЇНСЬКОЮ

Які відрізки називають рівними?

МАТЕМАТИКА
УКРАЇНСЬКОЮ

Які відрізки називають рівними?

Правильна відповідь — Відрізки, які суміщаються при накладанні

МАТЕМАТИКА УКРАЇНСЬКОЮ

Які довжини мають рівні відрізки?

МАТЕМАТИКА
УКРАЇНСЬКОЮ

Які довжини мають рівні відрізки?

Правильна відповідь — Рівні відрізки мають рівні довжини

МАТЕМАТИКА УКРАЇНСЬКОЮ

Який із двох нерівних відрізків уважають більшим?

МАТЕМАТИКА
УКРАЇНСЬКОЮ

Який із двох нерівних відрізків уважають більшим?

Правильна відповідь — Той, довжина якого більша

МАТЕМАТИКА УКРАЇНСЬКОЮ

Що називають відстанню між точками A і B?

МАТЕМАТИКА
УКРАЇНСЬКОЮ

Що називають відстанню між точками A і B?

Правильна відповідь — Довжину відрізка AB

МАТЕМАТИКА УКРАЇНСЬКОЮ